۱) گسترش اجسام زیر را رسم کنید.

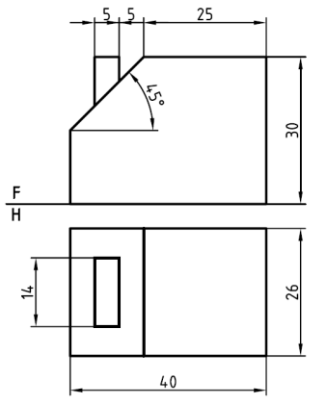

مخزن مکعب مستطیل برش خورده که دارای یک دریچه است

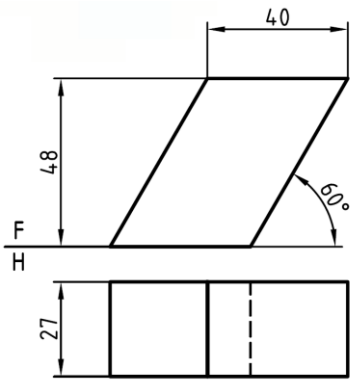

منشور مایل

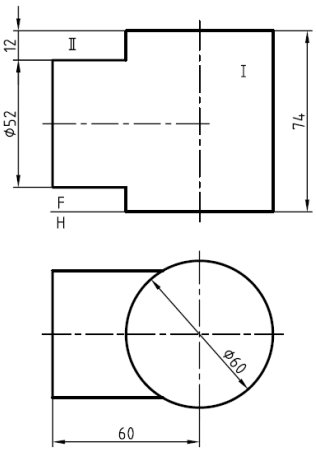

برخورد دو استوانه با محورهای عمود و متقاطع

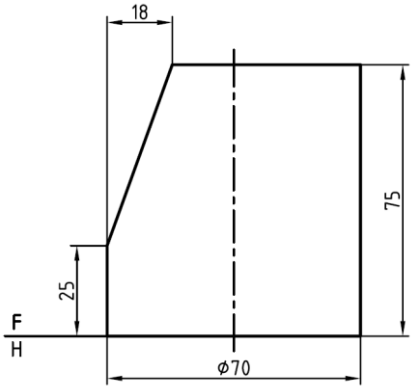

استوانه بریده شده

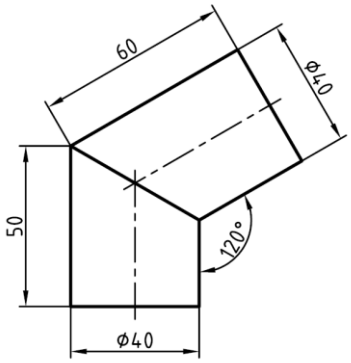

زانو